Vzdělávací oblast: **Člověk a jeho svět**

Předmět: **prvouka**

Určeno pro: 1.stupeň na ZŠ / 1. období / ročník: **třetí**

Název: **Měření času**

Metodické pokyny: Na úvod doporučuji zařadit motivační CD - "Jak věci pracují - mechanické hodiny"

1. tabule - vysvětlit dvojí pojetí času, popř. vložit zvuk tikotu hodin a zvuk kohouta
2. tabule - plnit dané úkoly
3. tabule - přiřazovat jednotky + pracovat s digitálními a mechanickými hodinami
4. tabule - kontrolní odpověď naleznete pod obrázky hodin
5. tabule - výsledné minuty přiřazujte z nabídky pod úkoly, porovnávejte časové odhady žáků
6. tabule - připomenutí dvojího pojetí času a jednotek
7. tabule - převody jednotek
8. tabule - přiblížení času i v rámci ročního období

Zdroj: PC CD-ROM 120 000 CLIPART images (http://www.gsp.ee), Software SMART Board

Autor: Mgr. Pavlína Byrtusová, pavlina.byrtusova@seznam.cz, Masarykova ZŠ Návsí, p.o.

ČAS

1.)

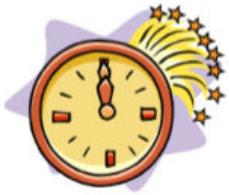

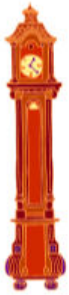

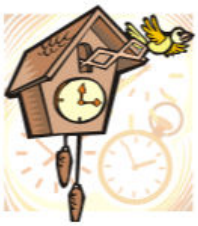

2.)

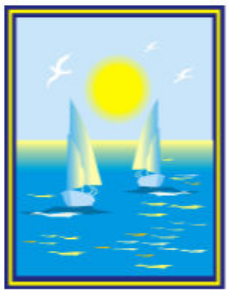

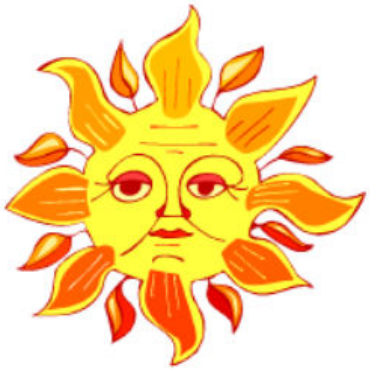

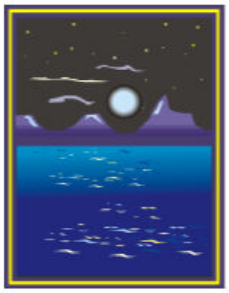

Měřidlem času jsou HODINY

1.

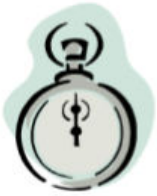

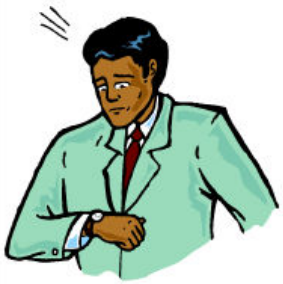

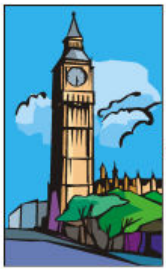

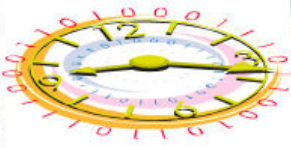

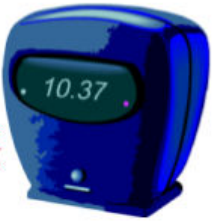

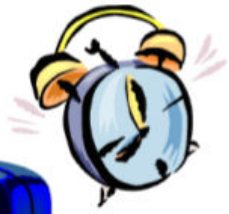

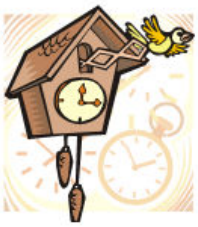

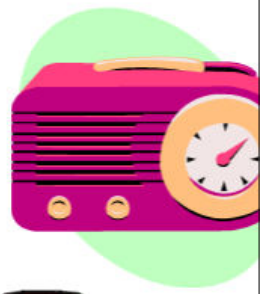

Přiřaď název hodin.

2. Řekni, k čemu jednotlivé hodiny slouží.

Náramkové hodiny

Budík

Nástěnné hodiny

Sluneční hodiny

Digitální hodiny

Stopky

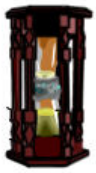

3. Které hodiny zde pojmenované nejsou?

4. Které hodiny ještě znáš?

X 27-11:27

Základní jednotkou času je 1 sekunda (1s)

1s uplyne, řekneme-li "jedenadvacet". Vyzkoušej si.

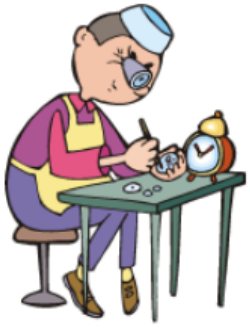

Většími jednotkami času jsou:

rok

sekunda

den

měsíc

hodina (h)

týden

Seřaď jednotky sestupně.

minuta (min)

1. Zopakuj si a zkontroluj:

1 rok má 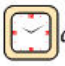 *dní.*

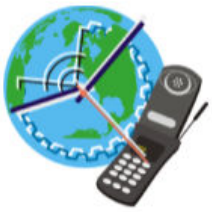

Přestupný rok má 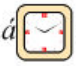 *dní.*

1 měsíc může mít 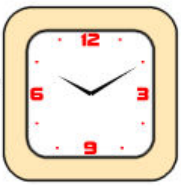 *dní.*

1 týden má ..... dní.

2. Zopakuj si a doplň:

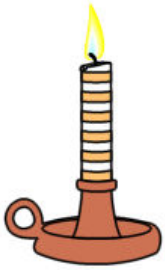

1 den má ..... hodin.

1 hodina má ..... minut.

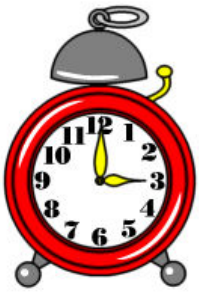

1 minuta má ..... sekund.

1.

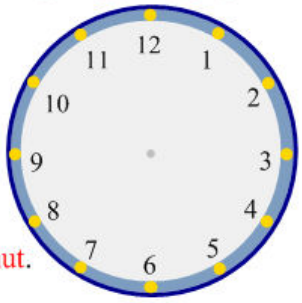

Dokresli a ukaž na hodinách:

Čtvrt hodiny je ..... minut.

Půl hodiny je ..... minut.

Tři čtvrtě hodiny je ..... minut.

10 20 30 40

15 25 35 45

50 60

2. Odhadni dobu:

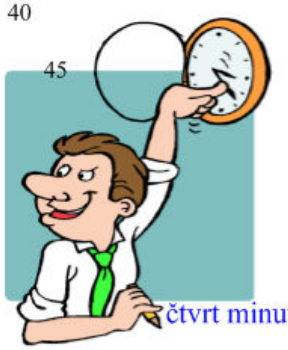

půl minuty

čtvrt minuty

dvě minuty

Pamatuj si:

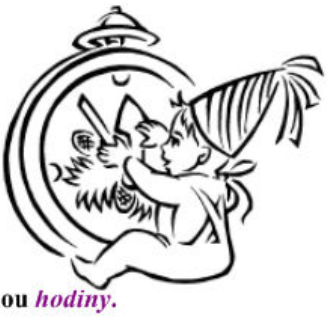

Jednotky času jsou: sekunda **s**
minuta **min**
hodina **h**

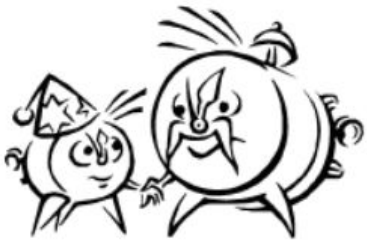

Měřidlem **času jsou** ***hodiny.***

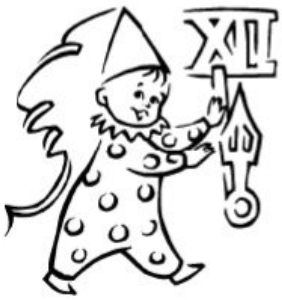

den
týden
měsíc
rok

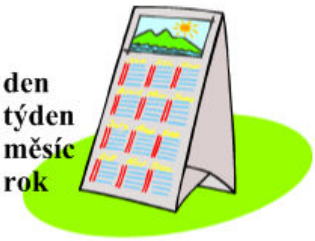

1 h = 60 min

1 min = 60 s

1 den = 24 h

To členění znázorňuje ***kalendář.***

Vyzkoušej si převody jednotek času:

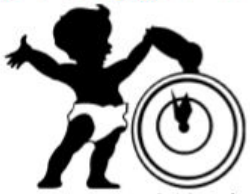

2 h = ... min

5 h = ... min

1 h = ... min

3 h = ... min

240 min = ... h

300 min = ... h

180 min = ... h

60 min = ... h

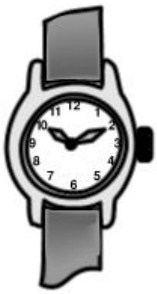

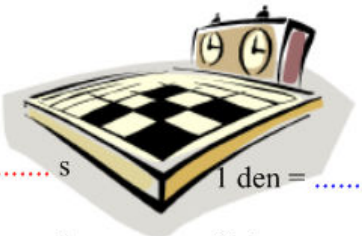

4 min = ... s

2 min = ... s

10 min = ... s

1 den = ... h

2 dny = ... h

2 týdny = ... dní

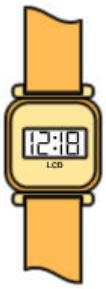

ČAS

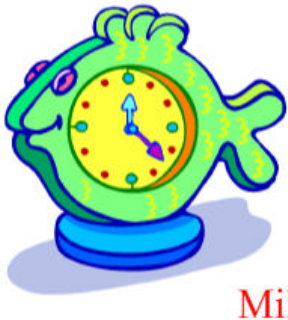

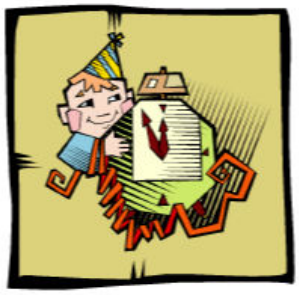

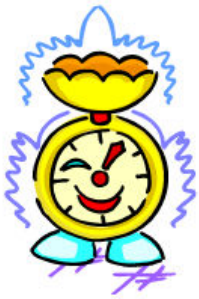

Milé děti,
nadešel **ČAS** dnešní hodinu ukončit.

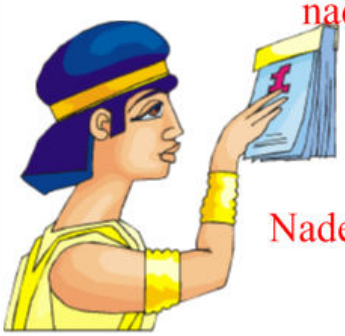

Nadešel i **ČAS** nějakého nového ročního období?